WP Bio-Chemie-Arbeitsblatt _ _ Klasse _ _ _ Name: _____ Datum:_ _._ _._ _

Eine kleine Gerätekunde (II)

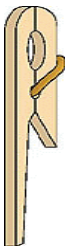	**Name und Funktion:**	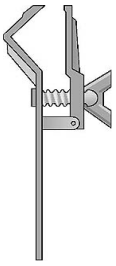	**Name und Funktion:**
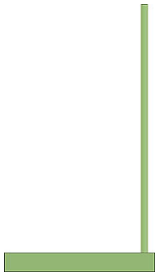	**Name und Funktion:**	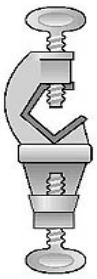	**Name und Funktion:**
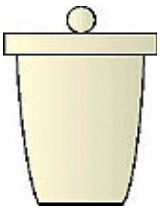	**Name und Funktion:**	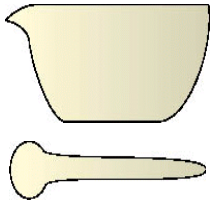	**Name und Funktion:**
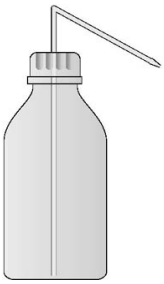	**Name und Funktion:**	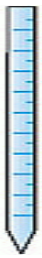	**Name und Funktion:**
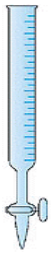	**Name und Funktion:**	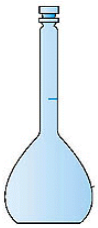	**Name und Funktion:**
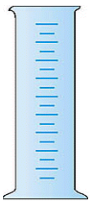	**Name und Funktion:**	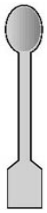	**Name und Funktion:**

Arbeitsauftrag: Benenne die Geräte und gib in Stichworten ihre Funktion bzw. Aufgabe an!